なんじ　なんぷん　か
何時何分か書いてみましょう。

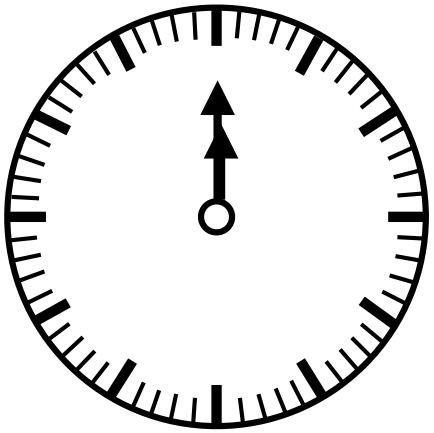

①（　）時（　）分

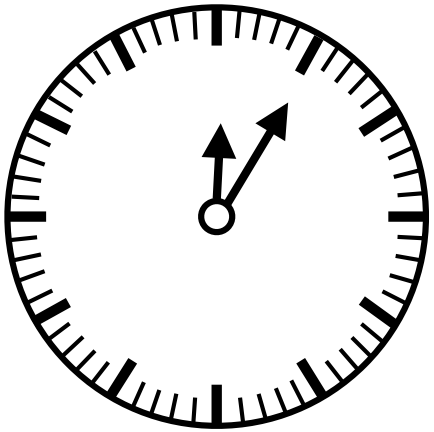

②（　）時（　）分

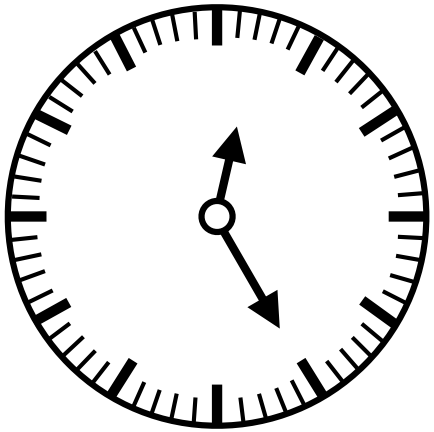

③（　）時（　）分

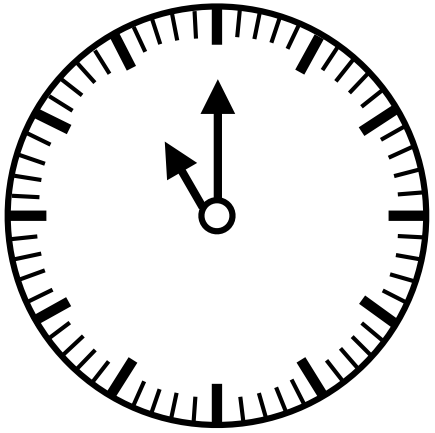

④（　）時（　）分

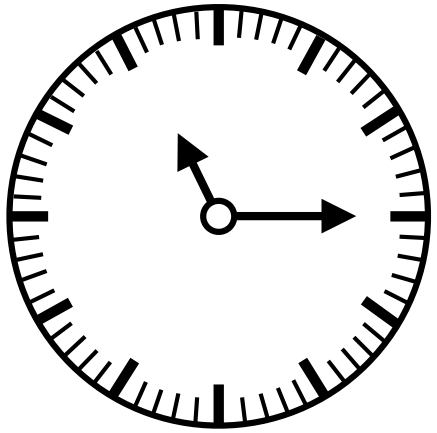

⑤（　）時（　）分

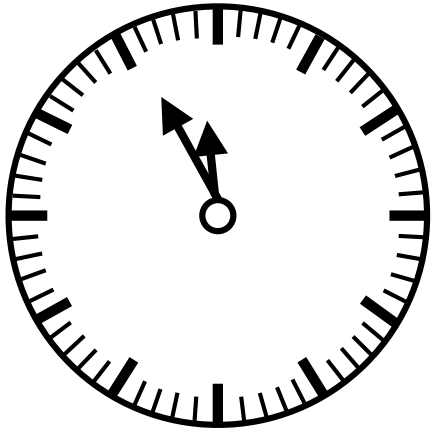

⑥（　）時（　）分

【時計課題】時計を読む（文字盤なし版）　その５

答え　①12時0分　②12時5分　③12時25分　④11時0分　⑤11時15分　⑥11時55分

©リハプリン療育