何時何分か書いてみましょう。

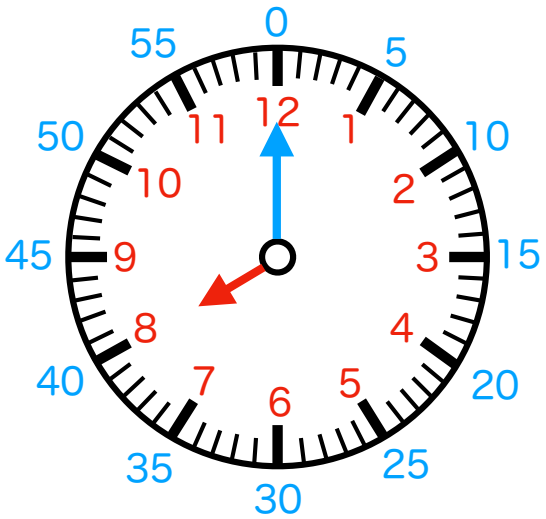

①

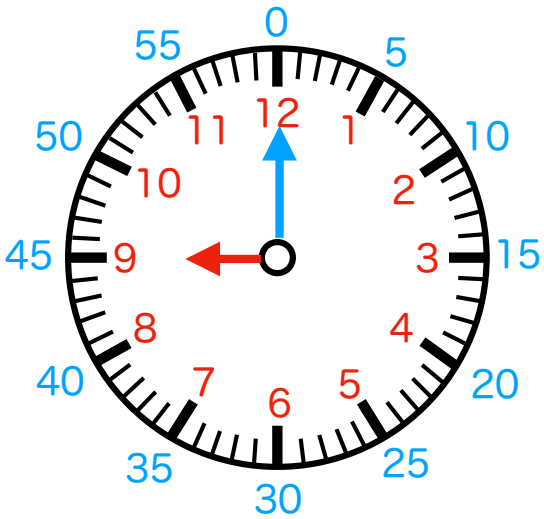

（　）時（　）分

②

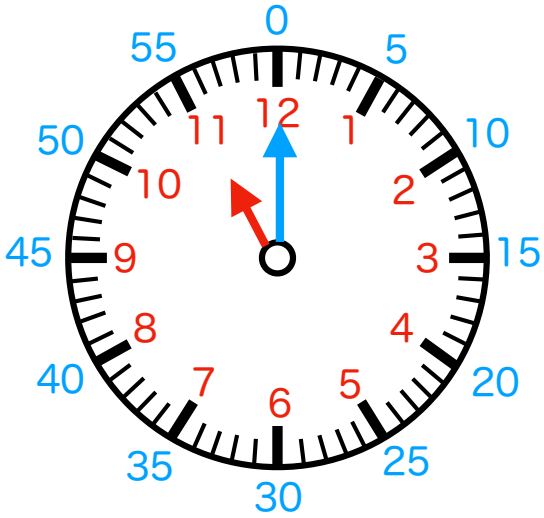

（　）時（　）分

③ （　）時（　）分

折り線

【時計課題】時計を読む：色分け版（分針5分刻み補助あり）3問 その２

時針（短針）・分針（長針）の理解がしにくい子向け

答え　①8時0分　②9時0分　③11時0分

【実施例】

時計の読みの理解が苦手な場合には

「何時のところが赤色の針と数字、何分のところが青色の針と数字。」

と適宜ヒントを与えます。

©リハプリン療育