以下の時計の時刻を（　）内に記入してください。

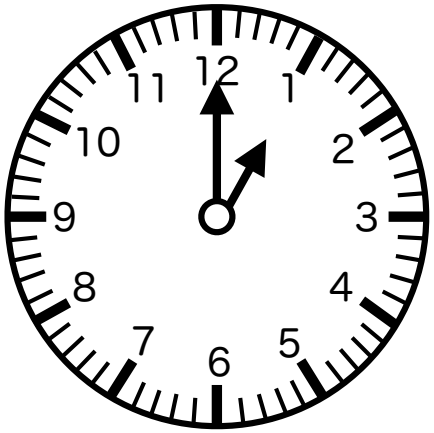

①（　）時（　）分

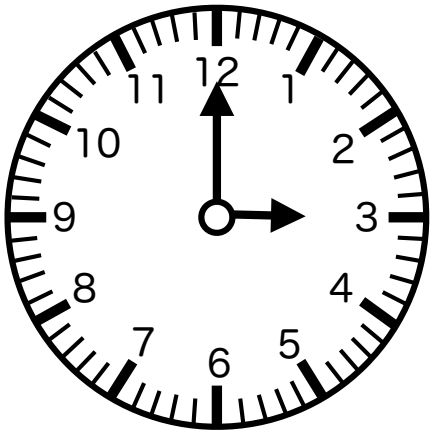

②（　）時（　）分

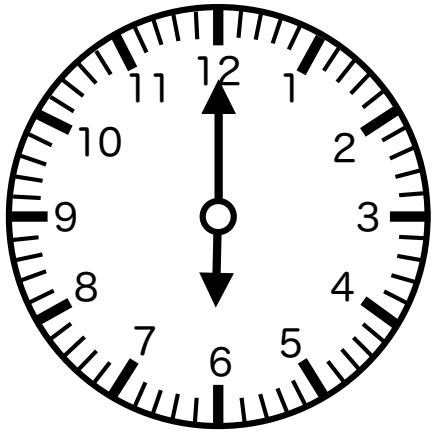

③（　）時（　）分

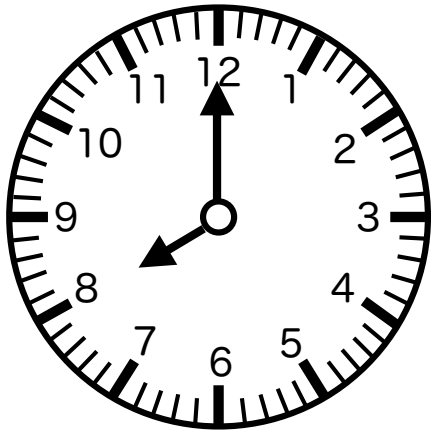

④（　）時（　）分

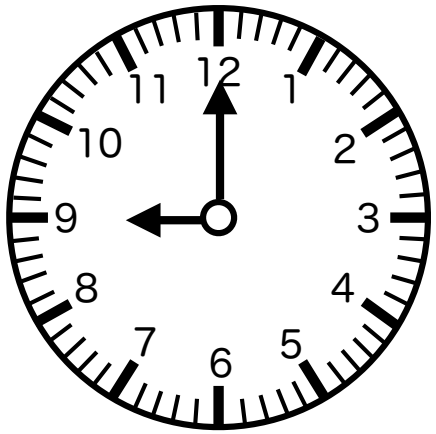

⑤（　）時（　）分

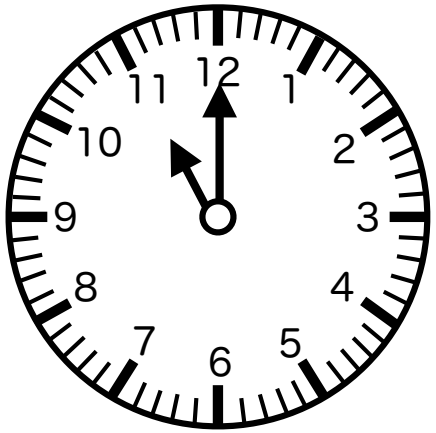

⑥（　）時（　）分

折り線

非言語的機能-認知 時計課題：時計を読む 通常版 その１

答え　①1時　②3時　③6時　④8時　⑤9時　⑥11時

©リハプリント