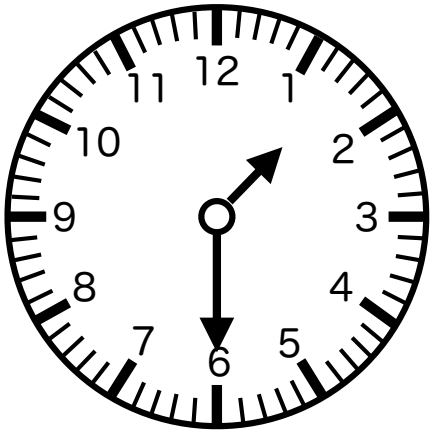

以下の時計の時刻を（　）内に記入してください。

①

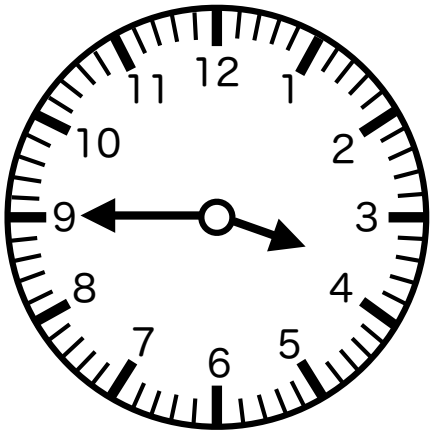

（　）時（　）分

②

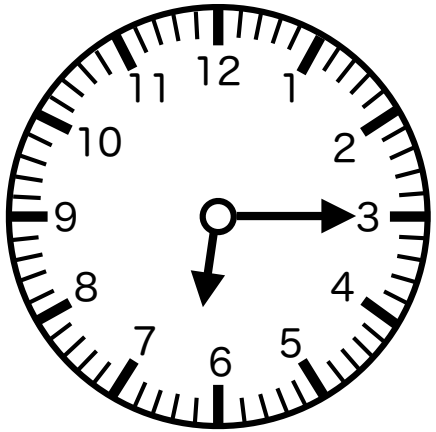

（　）時（　）分

③

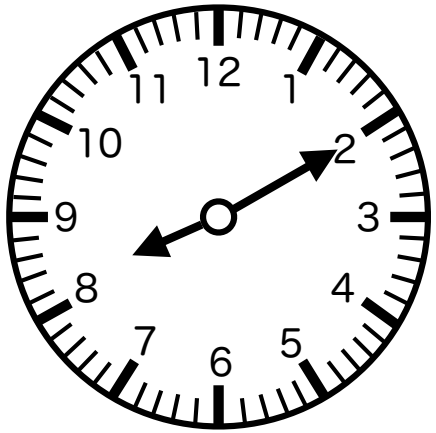

（　）時（　）分

④

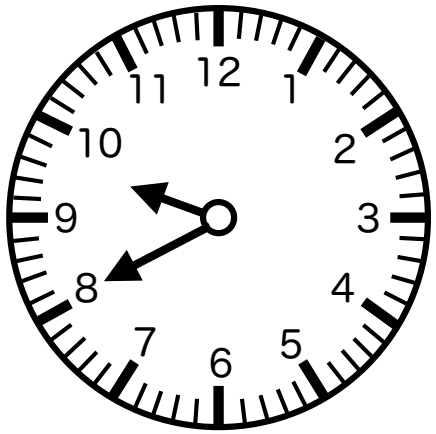

（　）時（　）分

⑤

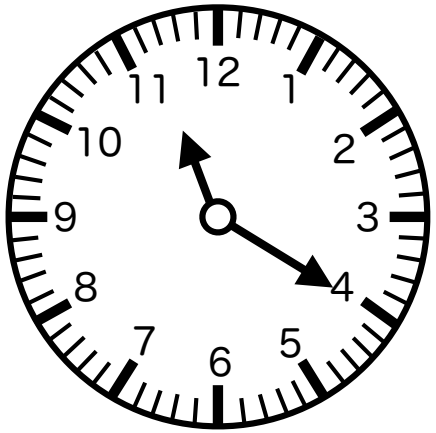

（　）時（　）分

⑥（　）時（　）分

折り線

非言語的機能-認知 時計課題：時計を読む 通常版 その３

答え　①1時30分　②3時45分　③6時15分　④8時10分　⑤9時40分　⑥11時20分

©リハプリント